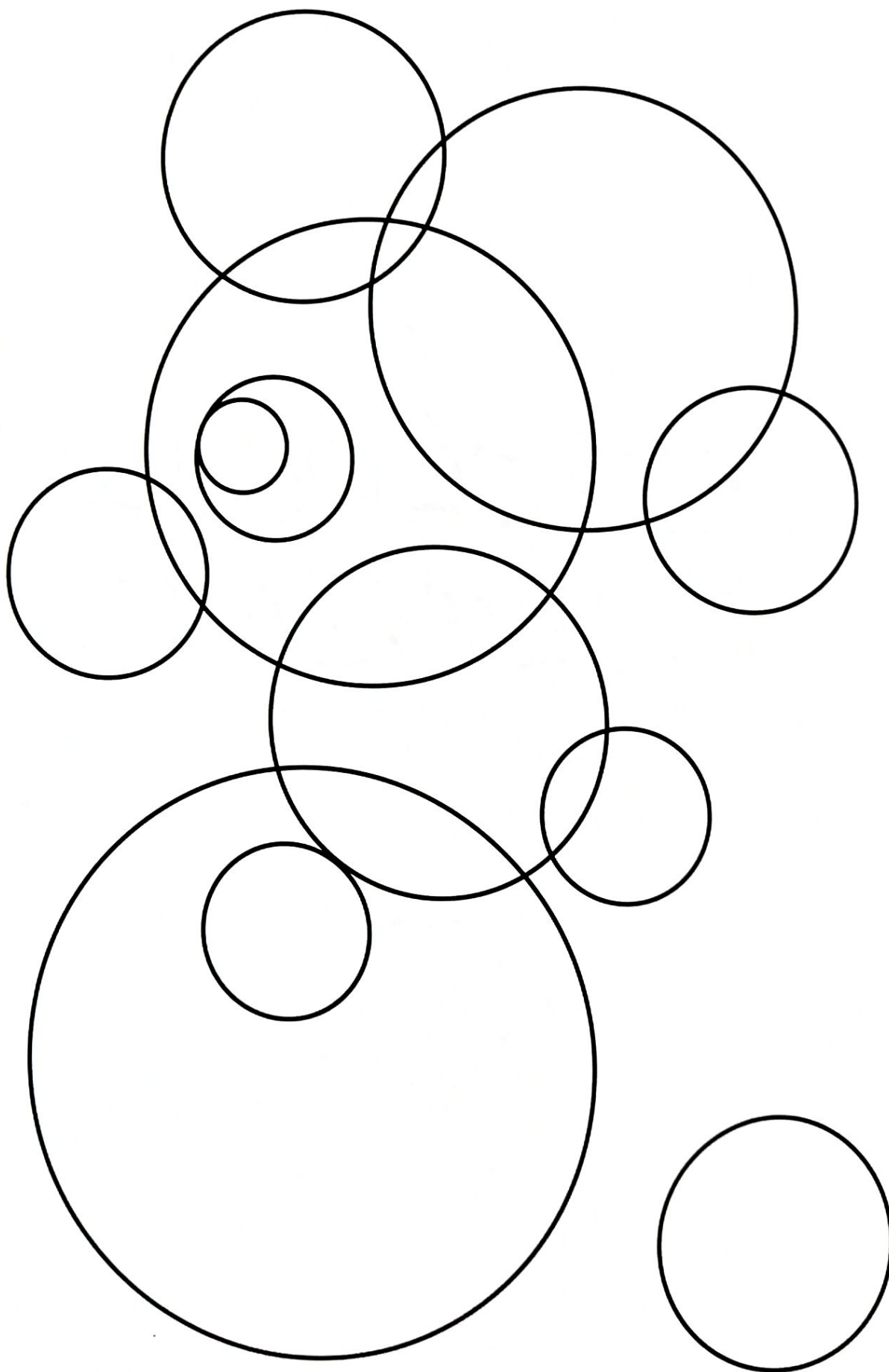
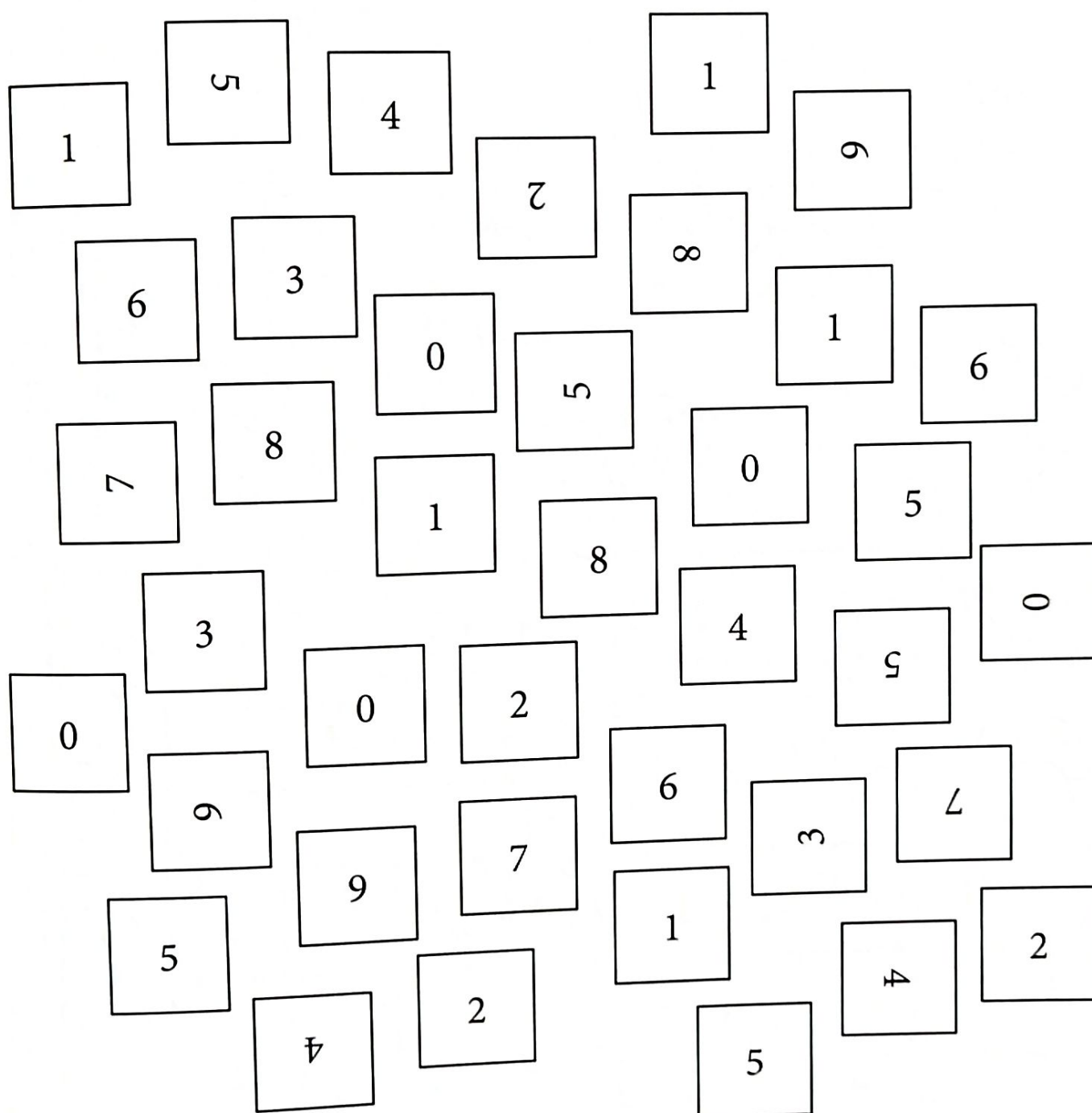



Policz, ile kół znajduje się na tej stronie.
Znajdź najmniejsze i największe koło
oraz koło, które przecina cztery inne koła.



Znajdź wszystkie kwadraty z cyfrą 3 i pokoloruj je.



Policz i zapisz, ile bratków jest zwróconych w prawą, a ile w lewą stronę.



BRATKI ZWRÓCONE W PRAWĄ STRONĘ:
BRATKI ZWRÓCONE W LEWĄ STRONĘ:

Wpisz litery w kratki zgodnie z kodem i odczytaj hasło –
polskie przysłowie.

ř	ŕ	ł	ř	ł	ř	ř	ŕ
C	D	Ś	P	Z	N	S	J

řř	ŕŕ	łł	řř	ŕŕ
I	E	A	E	A

ř	řř	ŕŕ	ř	řř	łł	ŕ	ł	ŕŕ

ř	ł	ř	ł	řř	ł	ř	řř	ŕŕ

ř	řř	ŕŕ

ŕ	ŕŕ	ŕ	łł